# Switching und Routing

## Ein kleines Netzwerk

Beantworte die Fragen schriftlich.

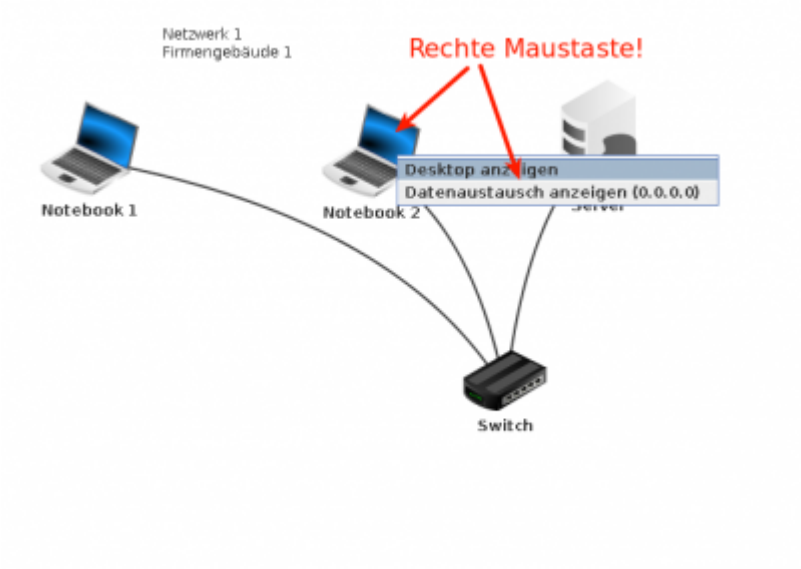


- Öffne die Filius Datei 1netz.fls und wechsle in den Ausführungsmodus.
- Ermittle auf der Kommandozeile die IP-Adresse der beiden Notebooks.
- Untersuche den Datenaustausch an Notebook 2 (192.168.0.101), indem du das Notebook mit der rechten Maustaste anklickst und `Datenaustausch anzeigen` wählst. Wenn du auf den Datenzeilen die rechte Maustaste drückst, kannst du die Tabellenzeilen löschen und so besser sehen, welche Datenpakete bei neuen Befehlen hinzukommen.
- Lösche vorhandene Logeinträge.
- Pinge vom Notebook 2 aus das Notebook 1 (192.168.0.100) an. Beobachte den Datenverkehr - was kannst du erkennen? Welche "Datenarten" werden versandt (Protokoll).
- Wiederhole den Ping-Vorgang, beobachte wieder die Datenarten - was fällt dir auf?
- Pinge nun vom Notebook 2 aus die IP-Adresse 192.168.0.104 an - was kannst du jetzt erkennen? hast du ein Erklärung, warum der Vorgang nicht erfolgreich ist?
- Untersuche die "Source Adress Table (SAT)" des Switches, indem du den Switch anklickst.
    - Welche Informationen sind in dieser Tabelle zu erkennen und welchem Zweck dienen diese Informationen wahrscheinlich? Überprüfe deine Vermutung.
    - Muss der Switch zur Vermittlung des Datenverkehrs die IP-Adressen der beteiligten Rechner kennen? Aufgrund welcher Information vermittelt der Switch die Kommunikation?

| | | | |
|---|---|---|---|
| 01_switching.odp | 149.7 KiB | 27.10.2021 | 17:00 |
| 01_switching.pdf | 184.2 KiB | 27.10.2021 | 17:00 |

## Erweiterung des Netzwerks

### Firmeneigener Router

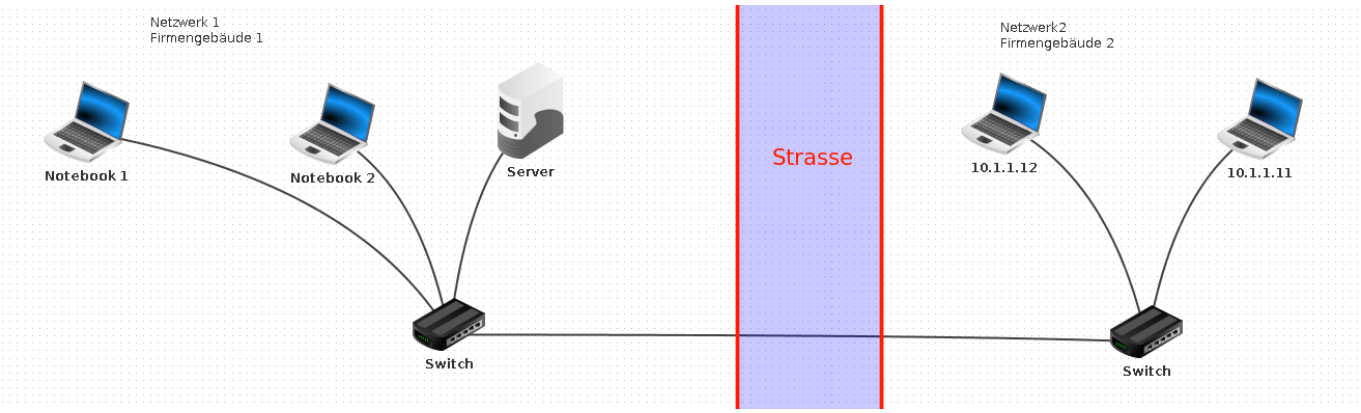

Die Firma expandiert und erweitert das Netzwerk auf ein zweites Gebäude auf der anderen Straßenseite.

Nimm das Setup aus 2netze.fls in Betrieb.

- Erkläre (und teste) warum zwischen den Rechnern in Gebäude 1 und denen in Gebäude 2 keine Kommunikation möglich ist.
- Untersuche den Datenverkehr, wenn du versuchst von Gebäude 1 aus eine IP aus Gebäude 2 anzupingen. Untersuche die SAT Tabelle des Switches.

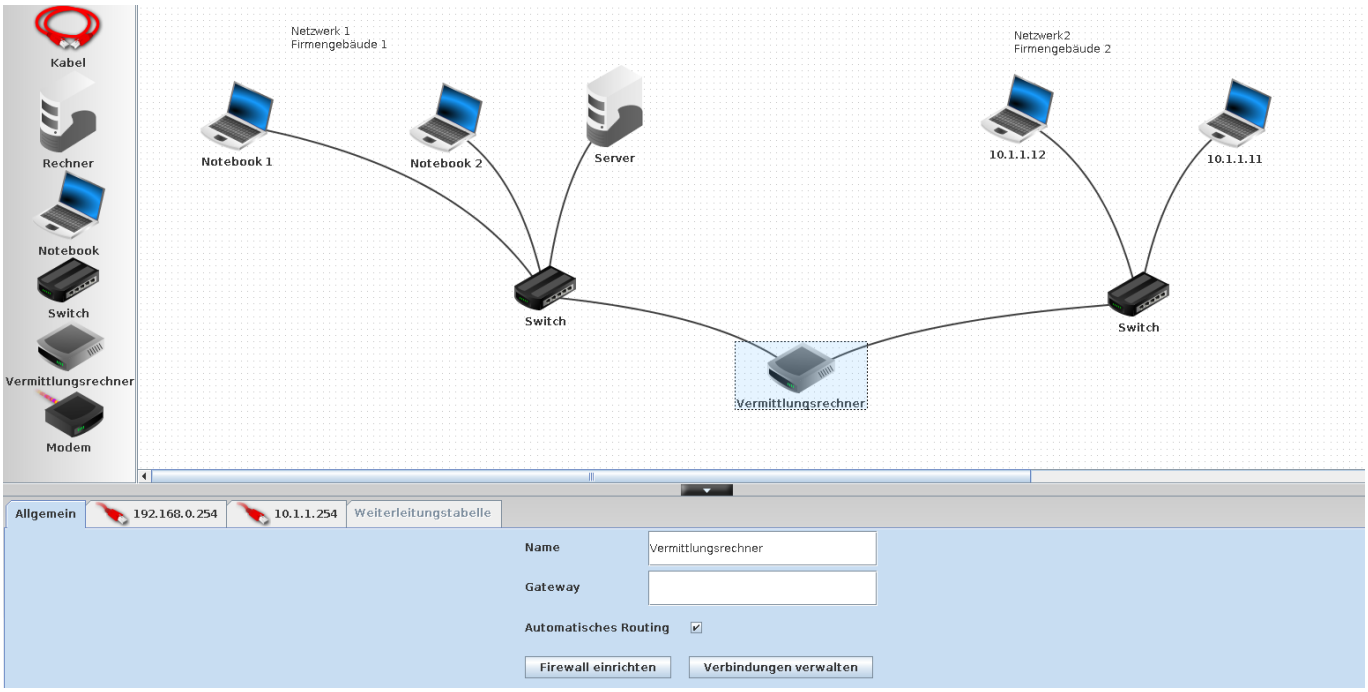

**Schritt 1:** Erweitere das Setup um einen **Vermittlungsrechner (Router)** mit zwei Netzwerkschnittstellen:

- Die Schnittstellen sollen die IP-Adressen 192.168.0.254 und 10.1.1.254 haben
- Der Router soll "automatisches Routing" machen. Der Reiter "Weiterleitungstabelle" ist danach ausgegraut
- Verbinde den Router mit den Switches

**Schritt 2:** Nimm das neue Setup in Betrieb:

- Versuche von Notebook 2 aus den Rechner mit der IP Adresse 10.1.1.11 anzupingen. Untersuche den Netzwerkverkehr.
- Passe den DHCP Server in Netz 1 so an, dass er als Gateway die Routeradresse 192.168.0.254

zuweist
- Passe alle Hosts in Netz 2 so an, dass Sie als Gateway die Routeradresse 10.1.1.254 haben.
- Versuche wieder von Notebook 2 aus den Rechner mit der IP Adresse 10.1.1.11 anzupingen - diese Mal müsste es gehen, wenn du alles richtig gemacht hast. Untersuche den Netzwerkverkehr.

Welche Erkenntnisse gewinnst du aus diesem Experiment?

## Mehrere Router

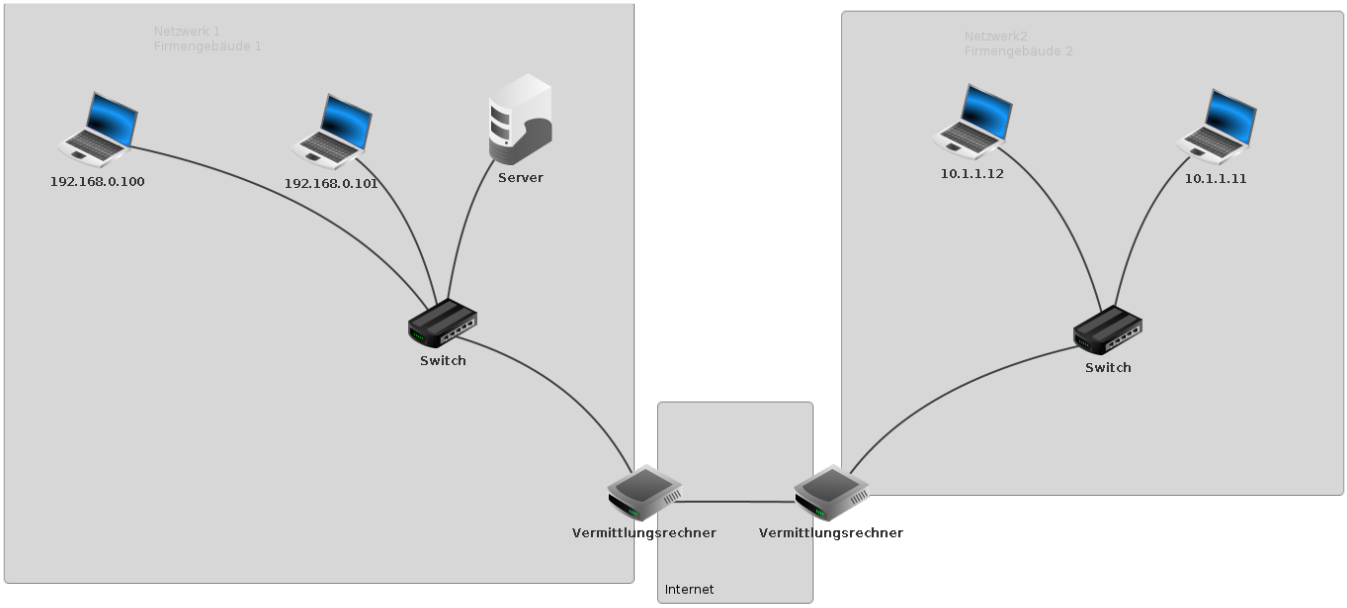

Wandle das Setup zu einer besseren Simulation der Situation im Internet ab. In jedem Gebäude gibt es einen Router, dazwischen befindet sich das "Internet" - wir nehmen vereinfacht an, der Router links habe die IP-Adresse 88.234.1.1/24 der Router rechts die Adresse 88.234.1.2/24. Wie musst du die beiden Router konfigurieren, damit die Geräte der beiden Netzwerke sich wieder "sehen"[1)] können. Du sollst nicht den Haken *automatisches Routing* auf den Routern setzen, sondern die passenden Einträge in den Routingtabellen von Hand eintragen. nachdem du dir überlegt hast, was fehlt.

/tmp/2netze.fls

## Ein 2. Provider

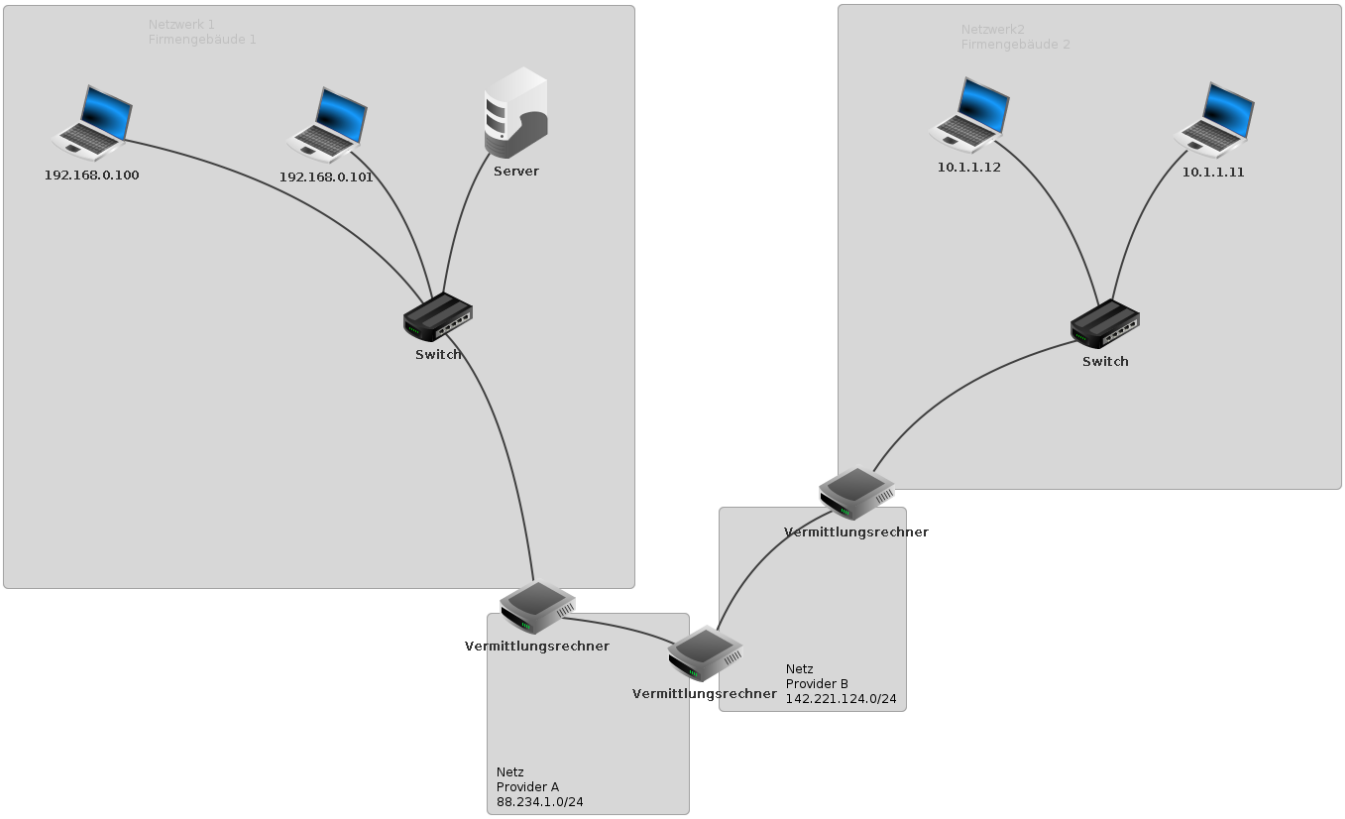

Erweitere das Szenario um einen 2. Provider und einen Datenaustauschrouter - ebenfalls "von Hand", ohne automatisches Routing auf den Vermittlungsrechnern.

In Wirklichkeit besteht das "Internet" natürlich nicht aus einem oder zwei IP-Subnetzen wie in diesem Beispiel, sondern wiederum aus einer Vielzahl an Netzen. Das manuelle Setzen von Routinginformationen führt hier nicht mehr zu Ziel. Mehr dazu im nächsten Abschnitt.

| | | |
|---|---|---|
| 02_routing.odp | 46.9 KiB | 27.10.2021 17:09 |
| 02_routing.pdf | 61.9 KiB | 27.10.2021 17:09 |

1)

per `ping` erreichen

From:
https://info-bw.de/ -

Permanent link:
**https://info-bw.de/faecher:informatik:oberstufe:netzwerke:switching_routing:start**

Last update: **15.12.2021 16:40**